EXAMEN MATEMÁTICAS – 5º

NOMBRE: _____

Fecha: _____

1. **Completa la tabla. Fíjate en el ejemplo. Luego colorea de azul los polígonos regulares y de rojo, los irregulares.**

	¿Polígono?	Lados	Vértices	Diagonales	Nombre
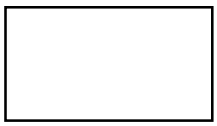	*SÍ*	*4*	*4*	*2*	*Rectángulo*
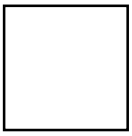					
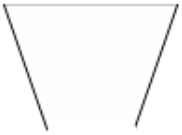					
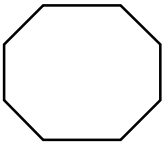					
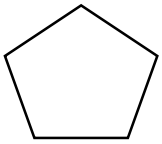					
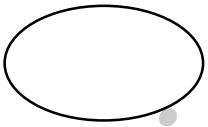					
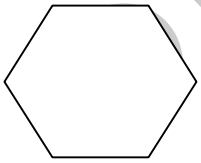					

2. **Calcula el perímetro y el área de los siguientes polígonos:**

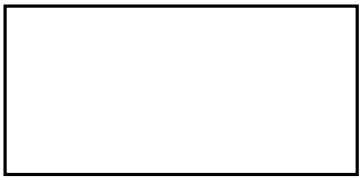	Perímetro	Área

didactilandiaPT

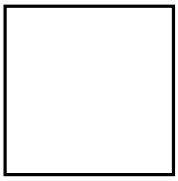	Perímetro	Área
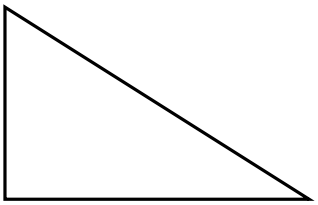	Perímetro	Área

3. Dibuja.

Cuadrilátero	Heptágono	Eneágono
Triángulo	**Circunferencia**	**Pentágono**

4.

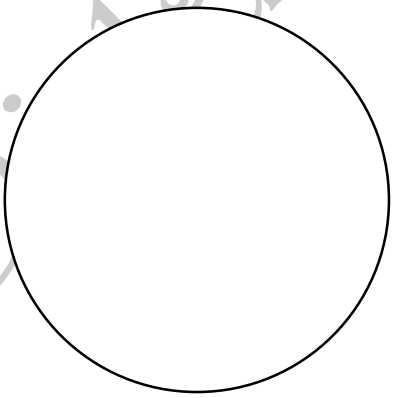

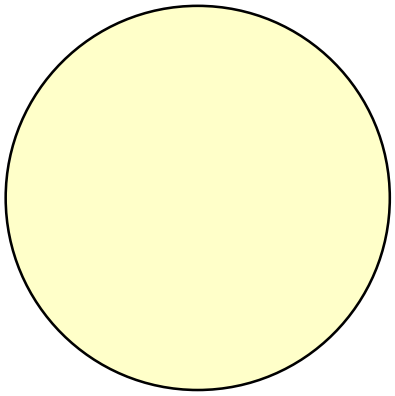

Dibuja los siguientes elementos de la circunferencia y el círculo.

Cuerda → rojo
Arco → azul
Diámetro → verde
Radio → amarillo
Semicircunferencia → marrón

Segmento circular → azul
Sector circular → rojo
Semicírculo → verde
Centro → negro
Centro → negro

DidactilandiaDT